1135 Дубинина Я.

ШКОЛЬНЫЙ ЭТАП ВСЕРОССИЙСКОЙ ОЛИМПИАДЫ ШКОЛЬНИКОВ ПО МХК 2020-2021 г. 9-11 класс

ЗАДАНИЯ

Задание 1. Установите правильное соответствие (варианты ответов запишите в таблицу): **Баллы:** 8

1) архитектура
2) балет
3) графика
4) живопись
5) музыка
6) скульптура
7) танец
8) театр

a) искусство пластических и ритмических движений
b) искусство, в котором переживания, чувства и идеи выражаются ритмически и интонационно организованными звуками
c) искусство создания объёмных художественных произведений путём резьбы, лепки или отливки
d) искусство изображения драматических произведений на сцене
e) искусство театрального танца
f) искусство изображать действительность красками
g) строительное искусство, зодчество
h) искусство изображать предметы линиями и штрихами, без красок

1)	2)	3)	4)	5)	6)	7)	8)
g	e	h	f	b	c	a	d

Задание 2. Отметьте знаком «+» в предложенном списке только те термины, которые относятся к архитектуре. +

1) аккомпанемент		7) капитель +		13) партитура	
2) анфилада +		8) колоннада +		14) портал +	
3) арка +		9) либретто		15) ризалит +	
4) балюстрада +		10) мадригал		16) тимпан +	
5) гротеск		11) пандус +		17) увертюра	
6) кантата		12) парапет +		18) эпитафия	+

Баллы: 10

Задание 3. Определите архитектурный стиль (эпоху) представленных сооружений и подпишите его под картинками. **Баллы:** 9

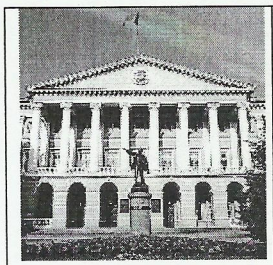	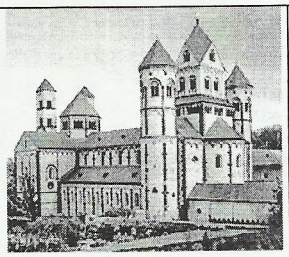	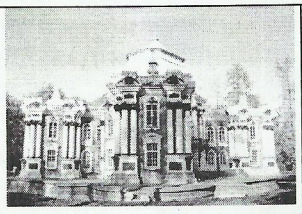	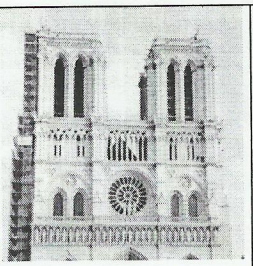	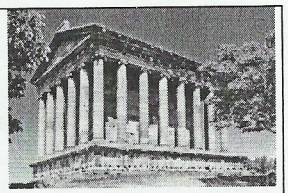
классицизм +	романский (стиль) +	рококо —	готика +	ампир —

Задание 4. Ознакомьтесь со списком. Соотнесите авторов, вид искусства и произведения, проставив в таблице соответствующие буквы и цифры. **Баллы:** 15

А – литература		1 – «Медный всадник»		9 – «Весна»
Б – живопись		2 – «Александр Невский»		10 – «Лунная ночь на Днепре»
В – архитектура		3 – «Кармен»		11 – «Гамлет»
Г – музыка		4 – «Илиада»		12 – «Сказка о золотом петушке»
Д – скульптура		5 – «Солярис»		13 – «Руслан и Людмила»
Е – иконопись		6 – «Борис Годунов»		14 – «Мадонна Бенуа»
Ж – кино		7 – «Последний день Помпеи»		15 – «Эгмонт»
З – театр		8 – Зимний дворец		

Автор	Вид искусства	Произведение
М.П. Мусоргский	музыка (J) +	Борис Годунов (6) +
С.М. Эйзенштейн	кино (Ж) +	Александр Невский (2) +
А.С. Пушкин	литература (А) +	Сказка о золотом петушке (12) +
К.П. Брюллов	живопись (Б) +	Последний день Помпеи (4) +
А.А. Тарковский	кино (Ж) +	Солярис (5) +
Ж. Бизе	музыка (J) +	Кармен (3) +
М.И. Глинка	музыка (J) +	Руслан и Людмила (13) +
М. Фальконе	скульптура (Д) +	Медный всадник (1) +
Л. да Винчи	живопись (Б) +	Мадонна Бенуа (14) +
У. Шекспир	литература (А) +	Гамлет (11) +
С. Боттичелли	живопись (Б) +	Весна (9) +
Ф.Б. Растрелли	архитектура (В) +	Зимний дворец (8) +
Л. ван Бетховен	музыка (J) +	Эгмонт (15) +
Гомер	литература (А) +	Илиада (4) +
А.О. Куинджи	Б (живопись) +	Лунная ночь на Днепре (10) +

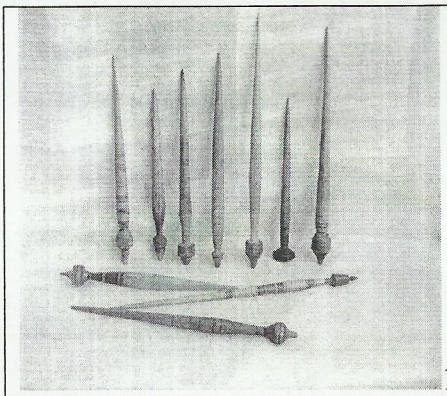

<u>Задание 5.</u> На изображениях вы видите предметы крестьянского домашнего быта. Определите их назначение и приведите их названия. **Баллы:** 10

1

2
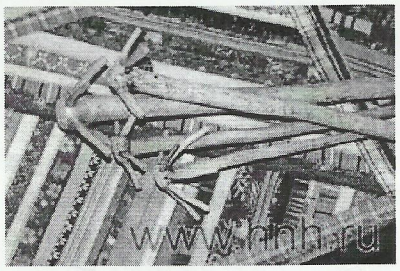

3
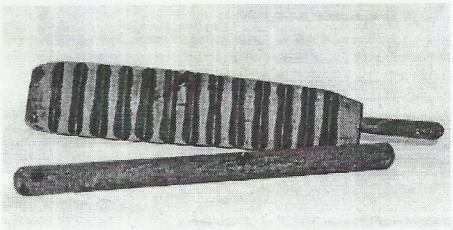

4
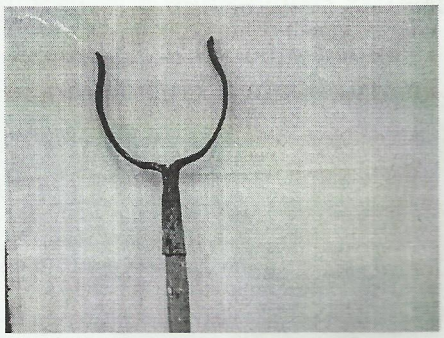

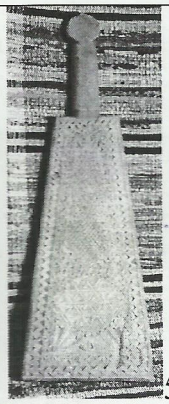
5

6
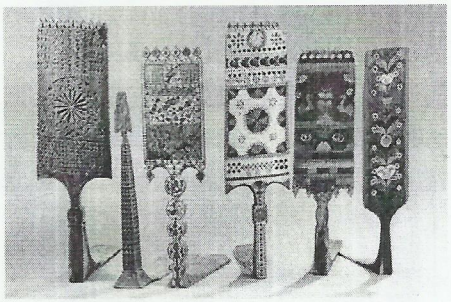

Ответ:

	Название	Назначение
1	веретено +	для плетения кружева +
2	мутовка +	для взбития продуктов +
3	(рубель) вальёк +	для вымачивание и глажения белье +
4	+ рогач или рогач	с помощью него ставили и вынимали из печи еду +
5	рубель —	для разглаживание белья +
6	прялка (+прялица)	на неё садилась пряха, из неё тянули нить +

<u>Задание 6:</u> Распределите по разделам в таблице следующие виды искусств (через запятую). **Баллы:** 11

Пространственные виды искусств	Временные виды искусств	Пространственно-временные виды искусств

палех	+	5,3	+
мезень	+	8,8	+
городецкая	+	2,7	+

Задание 10. Ответьте на вопросы. **Баллы:** 3

1) Английский художник Гейнсборо называл ЭТО торговлей лицами. О чем идет речь?

Портрет

2) Алексей Зубов создавал в гравюрах в каком-то смысле образ некоего идеального города, недаром он изображал не только построенные здания, но и те, которые к тому времени существовали только в чертежах и эскизах. Образ города определяется видами зданий, парусами кораблей на переднем плане и огромным небом с клубами облаков. О каком городе идет речь?

Санкт-Петербург +

3) М. Цветаева писала:

У ваятеля может остановиться рука (резец),
У художника может остановиться рука (кисть)
У музыканта может остановиться рука (смычок)
У поэта может остановиться только … Сердце +

Задание 11. Познакомьтесь с приметами произведения искусства, приведенными в тексте, и заполните таблицу (13 баллов) **Баллы:** 12

1. Определите автора и произведение по перечисленным приметам.
2. К культуре какого народа или какой страны произведение принадлежит?
3. Укажите век или год, когда произведение было создано.
4. Кратко укажите историю создания и основные особенности этого произведения, не более 5.

Эту симфонию нередко сравнивают с документальными произведениями о войне, называют «документом», «хроникой», ведь она передает дух событий необычайно точно. Но одновременно потрясает и глубиной мысли, а не только непосредственностью впечатлений. Схватку народа с фашизмом автор раскрывает как борьбу двух полюсов: мира разума, творчества, созидания и мира жестокости и разрушения; настоящего Человека и цивилизованного варвара; добра и зла.

«Работая над симфонией, – рассказывал композитор, – я думал о величии нашего народа, о его героизме, о лучших идеалах человечества, о прекрасных качествах человека...»

Произведение	Седьмая симфония +
Автор	Дмитрий Дмитриевич Шостакович +
Страна (народ)	Россия +
Век (год)	1941 +
Основные факты истории создания и особенности произведения (кратко)	• симфония „Без слова", в нот. вместо бодрой медленная первая часть. Симфония сост. из 3 частей, а не из 4. • задумывал, как оратория, посвящённую В. И. Ленину так и не была создана. К 1939 году была создана „симфония № 6", которая оказалась совершенно иной и неожиданной +

Задание 12. Рассмотрите репродукции. Напишите под картинками название. Отметьте номера произведений, которые относятся к культуре Древней Греции.

Номера произведений, которые относятся к культуре Древней Греции:

2, 3, 4, 5, 9, 10, 12, 6, 7

Баллы: 4

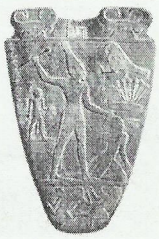 **1.**	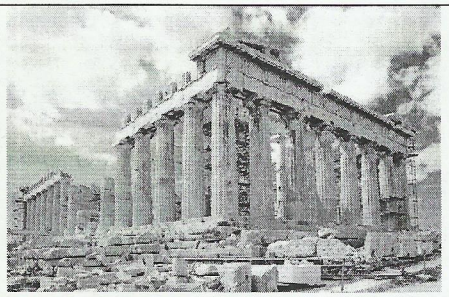 **2.**	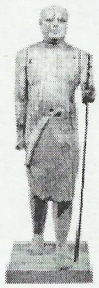 **3.**

1, 2, 4, 5, 11, 14 +	7, 9, 13 5 +	3, 6, 8, 10, 12. 9, 13 +

1)живопись
2) графика
3) телевидение
4) скульптура
5) литература
6) балет
7) музыка
8) театр
9) опера
10) цирк
11) архитектура
12) кино
13) эстрада
14) декоративно-прикладное искусство

Ответ: 11 5

Задание 7. Соотнесите термины и определения. **Баллы:** 8

1. Знаки-рисунки
2. Основная культовая постройка в междуречье
3. Царь в Древнем Египте
4. Наука о небесных телах
5. Буквенная система письма
6. Древнейшая письменность Междуречья
7. Служители храма
8. Герой поэмы «О все видавшем»
9. Царская эмблема в виде змеи
10. Каменная вертикальная плита с текстом и рельефами

а) Жрецы
б) Клинопись
в) Астрономия
г) Иероглифы
д) Зиккурат
е) Фараон
ж) Алфавит.
з) Урей
и) Стела
к) Гильгамеш

Ответ:

1	2	3	4	5	6	7	8	9	10
г	д	е	в	ж	и	а	к	з	б

Задание 8. Высшим достижением искусства Леонардо да Винчи является фреска «Тайная вечеря», выполненная на всю стену трапезной монастыря в Милане. Однако это произведение дошло до нас в сильно поврежденном виде. Установите причину. (1 балл) **Баллы:** 1

а) особенности примененной техники письма фрески (смешение темперы и масла);
б) устройство в 18 веке бонапартистами в трапезной конюшни, а затем тюрьмы;
в) попадание бомбы в трапезную в период 2-й мировой войны.

<u>Задание 9.</u> Перед вами образцы художественных росписей. Посмотрите на особенности живописной манеры мастеров и определите пары предметов, расписанных в одном стиле. Заполните таблицу. Дайте название народного промысла. Установите соответствие между изображениями и видами росписи. Каждую пару запишите в таблицу. Первой в паре пишите меньшую цифру. **Баллы:** 8

1	2	3	4
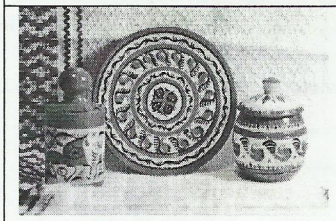	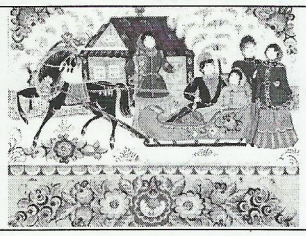	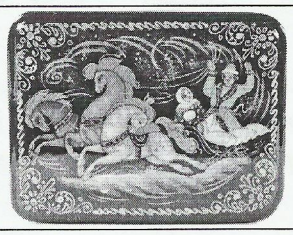	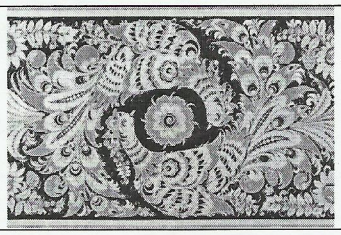
5	**6**	**7**	**8**
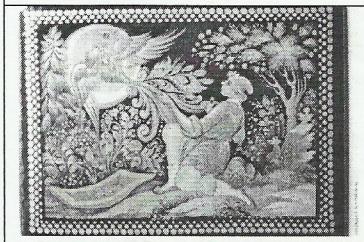	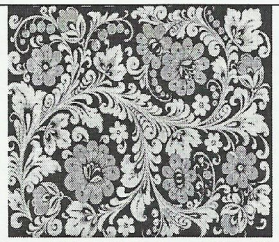	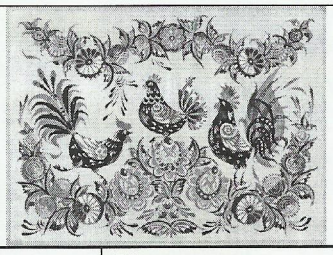	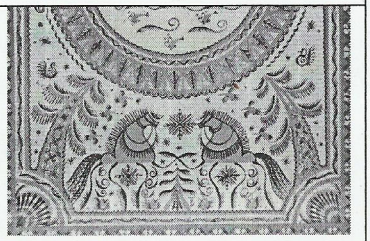

Вид росписи	Номера соответствующих фотографий
хохлома +	8, 4 +

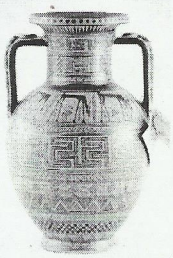

4.

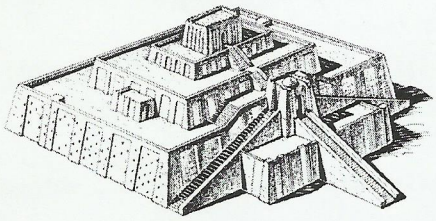

5.

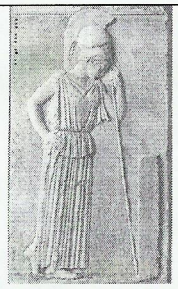

6.

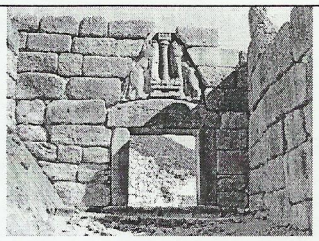

7.

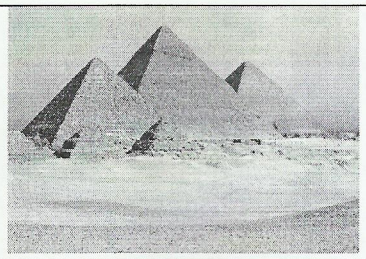

8.

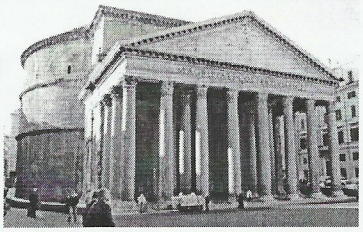

9.

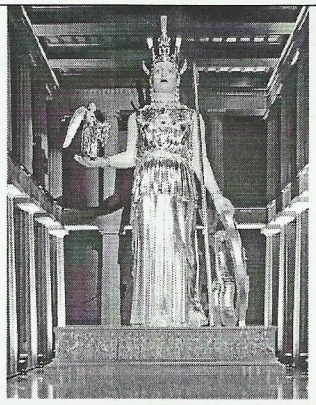

10.

11.

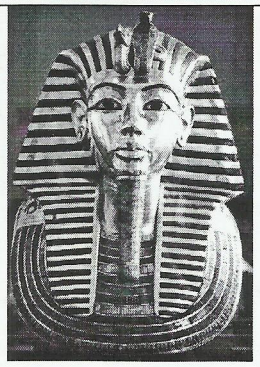

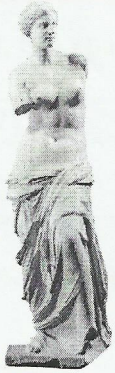

12.

Задание 13. Рассмотрите представленные произведения. Напишите под картинками авторов и названия. Впишите ответы на задания в таблицу. **Баллы:** 14

А. Дейнека 1 „Оборона Севастополя"

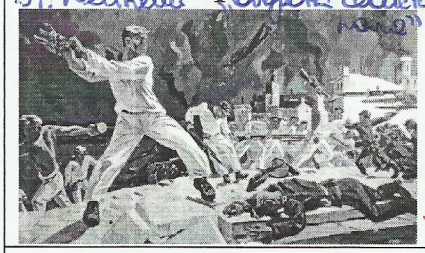

Пабло Пикассо 2 „Герника"

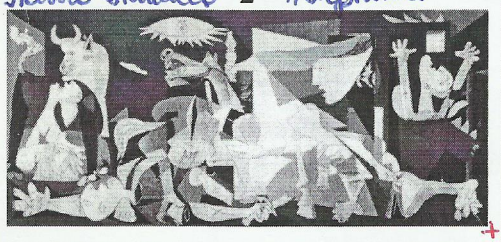

В. В. Верещагин 3 „Побеждённые. Покинуты"

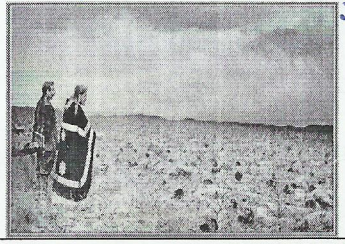

4

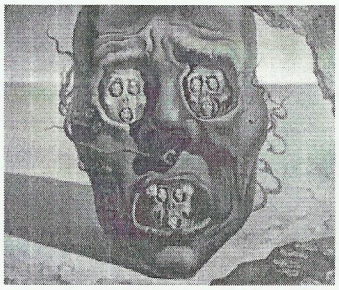

„Лицо войны"
Сальвадор Дали

5

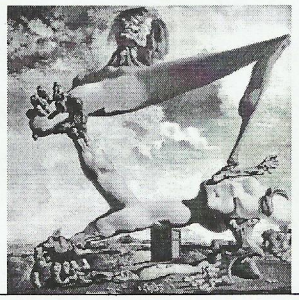

Сальвадор Дали
„Предчувствие войны"

6

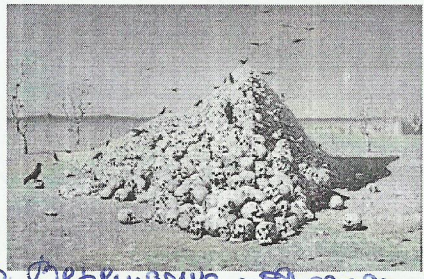

В. В. Верещагин „Апофеоз войны"

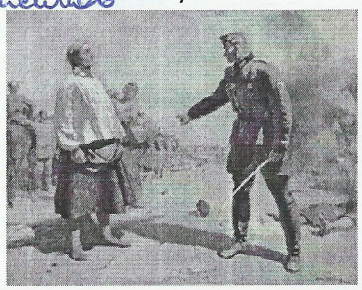

Сергей Герасимов 7
„Мать партизана"

Ответы на задания:

Общая тематика произведений	
Батальная живопись конца XIX - начала XX вв	3,6
Авангардизм начала XX в.	2,4,5
Социалистический реализм	1,7